اختبار عدد 2 التّربية التّكنولوجيّة	20 /	8 أساسي ....الإسم ..... اللّقب : ..... الرّقم :.....

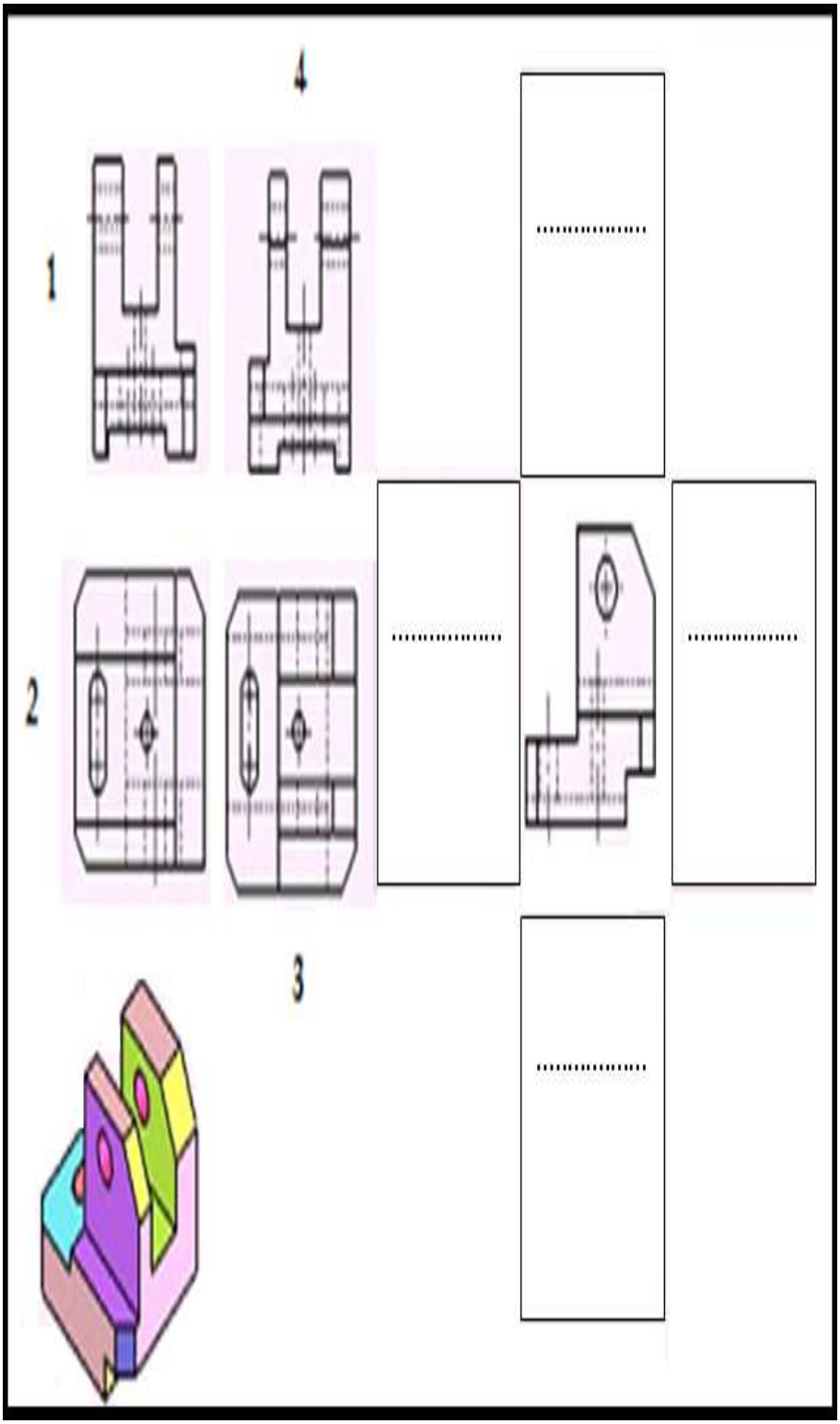

التّمرين 1 : أكمل الفراغات بأرقام المساقط المناسبة.

4 / .....

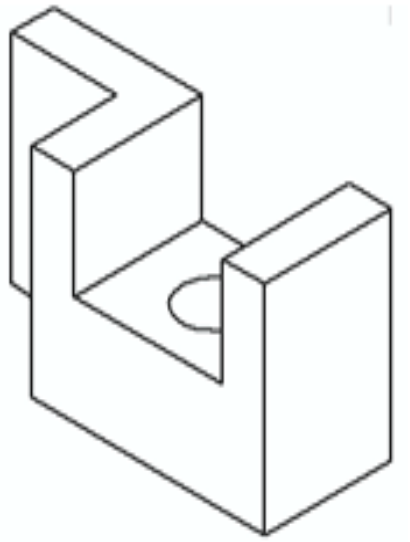

التّمرين 2 :

4 / .....

أ – أكمل كلّ فراغ باسم المسقط المناسب.

ب – أكمل رسم المسقطين النّاقصين أرقام :

* المسقط رقم 3.
* المسقط رقم 4.

/ .....
12

1 - المسقط.....

2 - المسقط.....

3 - المسقط.....

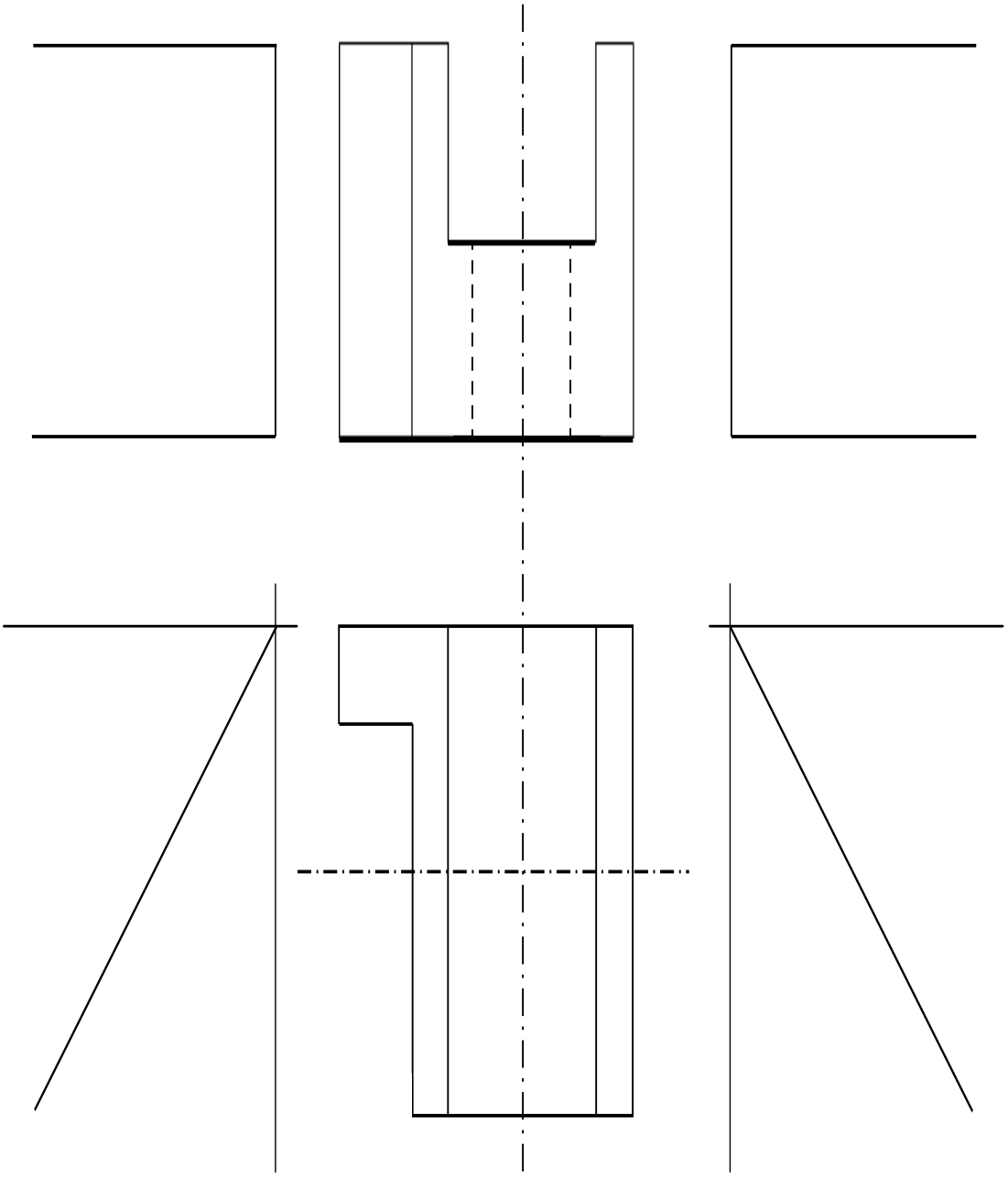

4 - المسقط.....